a)

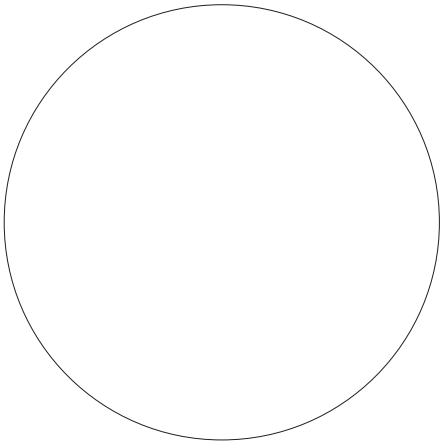

b)

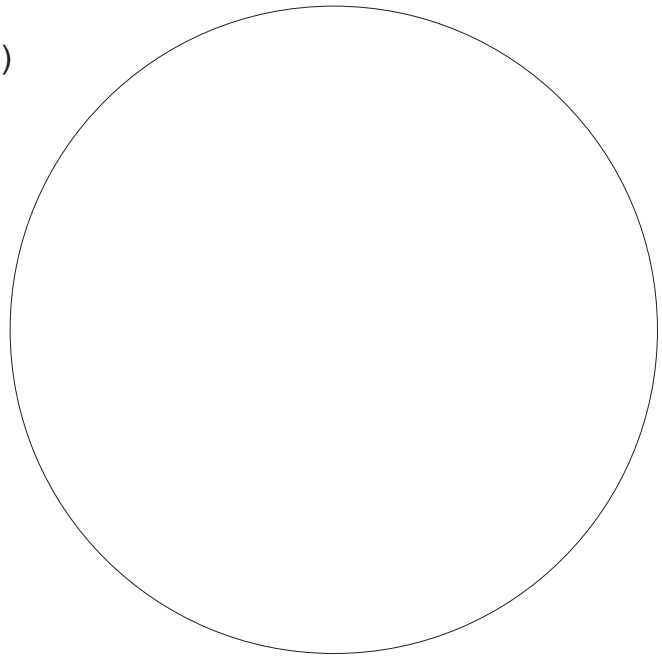

c)

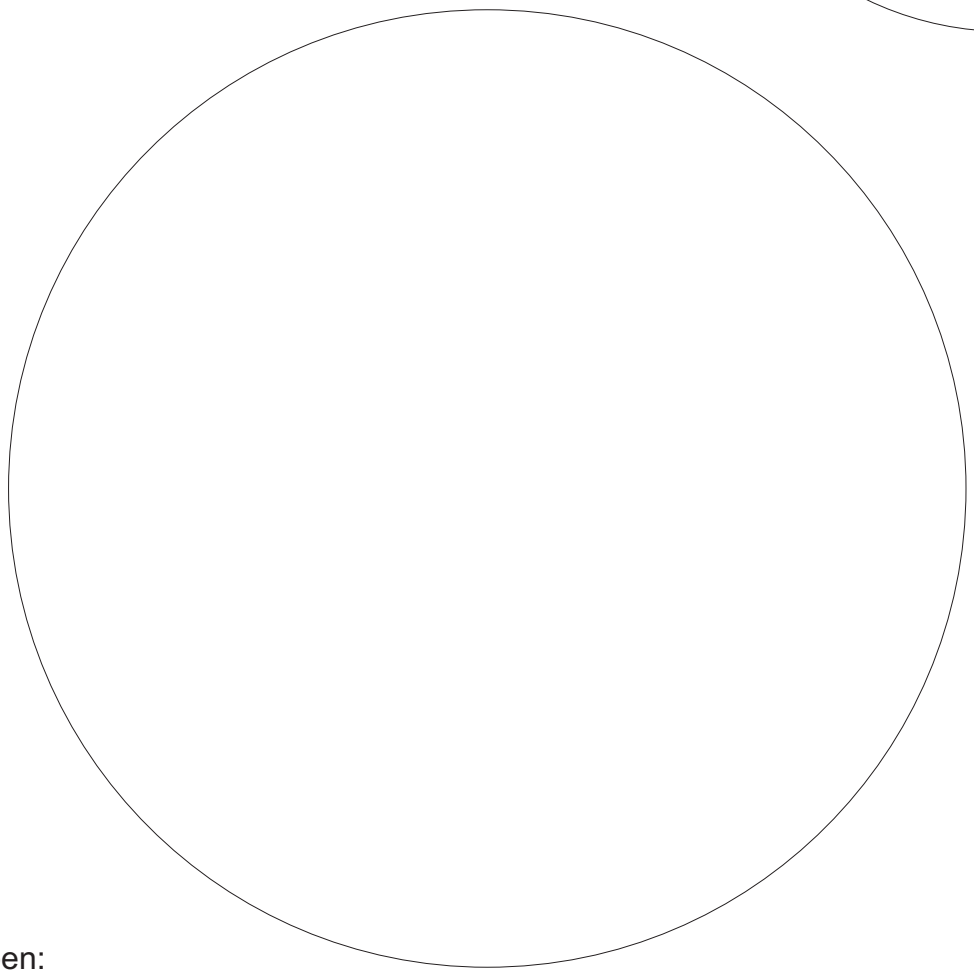

Aufgaben:
1. Konstruiere den Mittelpunkt der Kreise!
2. Zeichne Radius und Durchmesser ein!
3. Berechne Umfang und Fläche der Kreise!